Colegio Ricardo Olea
CORMUN RANCAGUA

MATEMÁTICAS

Profesor: Rossana Sánchez Esquivel
Curso: 4 Básico B

Une con una línea cantidad con su numeral correspondiente.

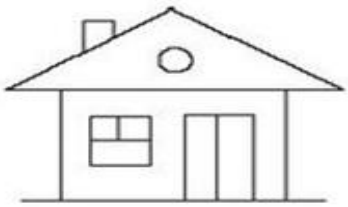

5

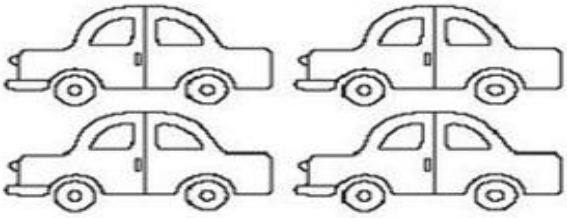

3

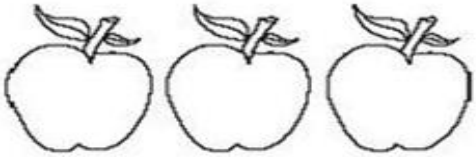

2

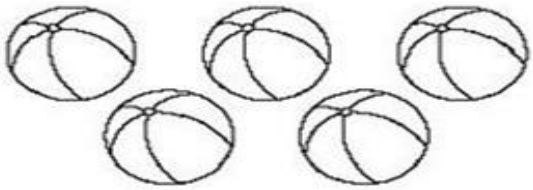

1

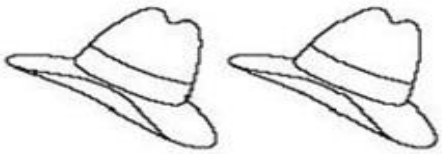

4

Colegio Ricardo Olea
CORMUN RANCAGUA

MATEMÁTICAS

Profesor: Rossana Sánchez Esquivel
Curso: 4 Básico B

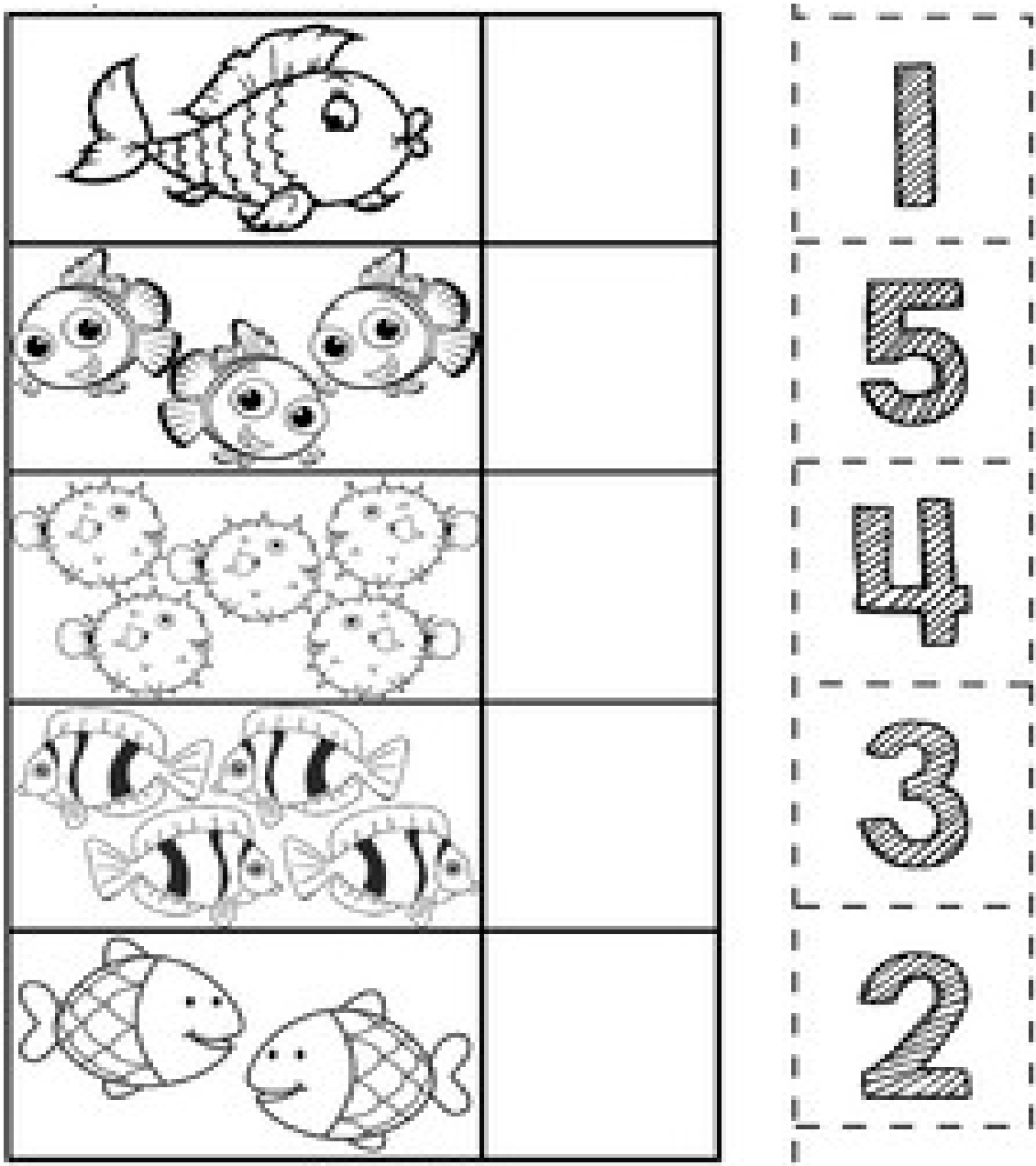

Recorta y pega el número con su cantidad correspondiente.

Colegio Ricardo Olea
CORMUN RANCAGUA

MATEMÁTICAS

Profesor: Rossana Sánchez Esquivel
Curso: 4 Básico B

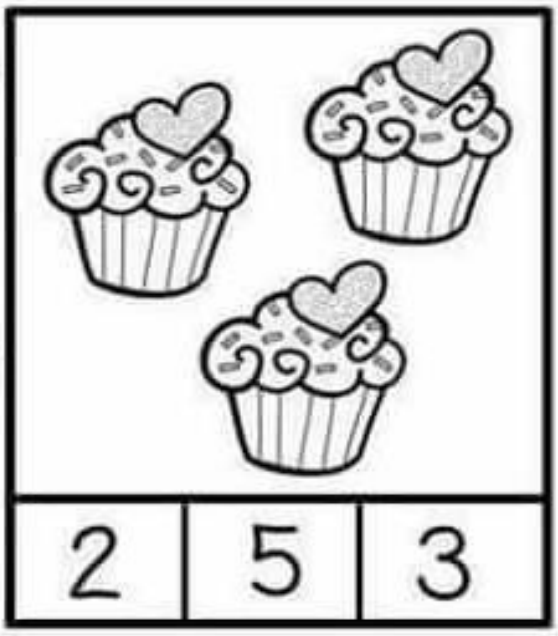

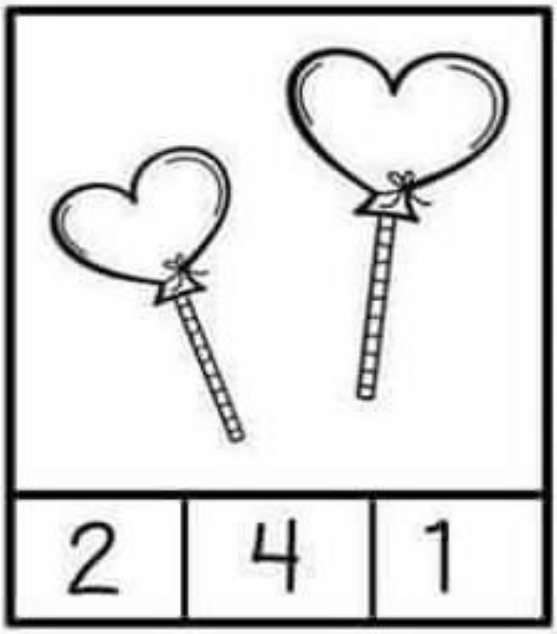

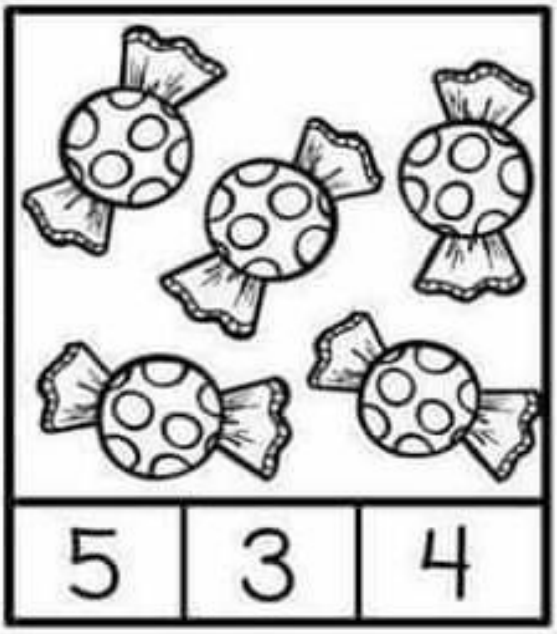

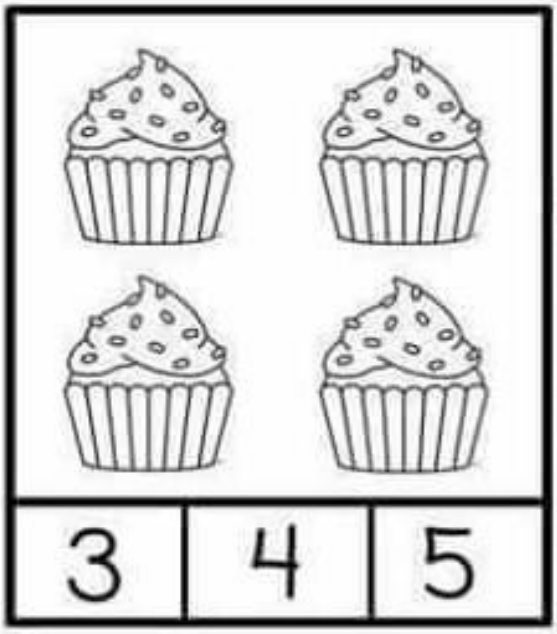

Marca con una X el número que corresponde a cada cantidad.

Colegio Ricardo Olea
CORMUN RANCAGUA

MATEMÁTICAS

Profesor: Rossana Sánchez Esquivel
Curso: 4 Básico B

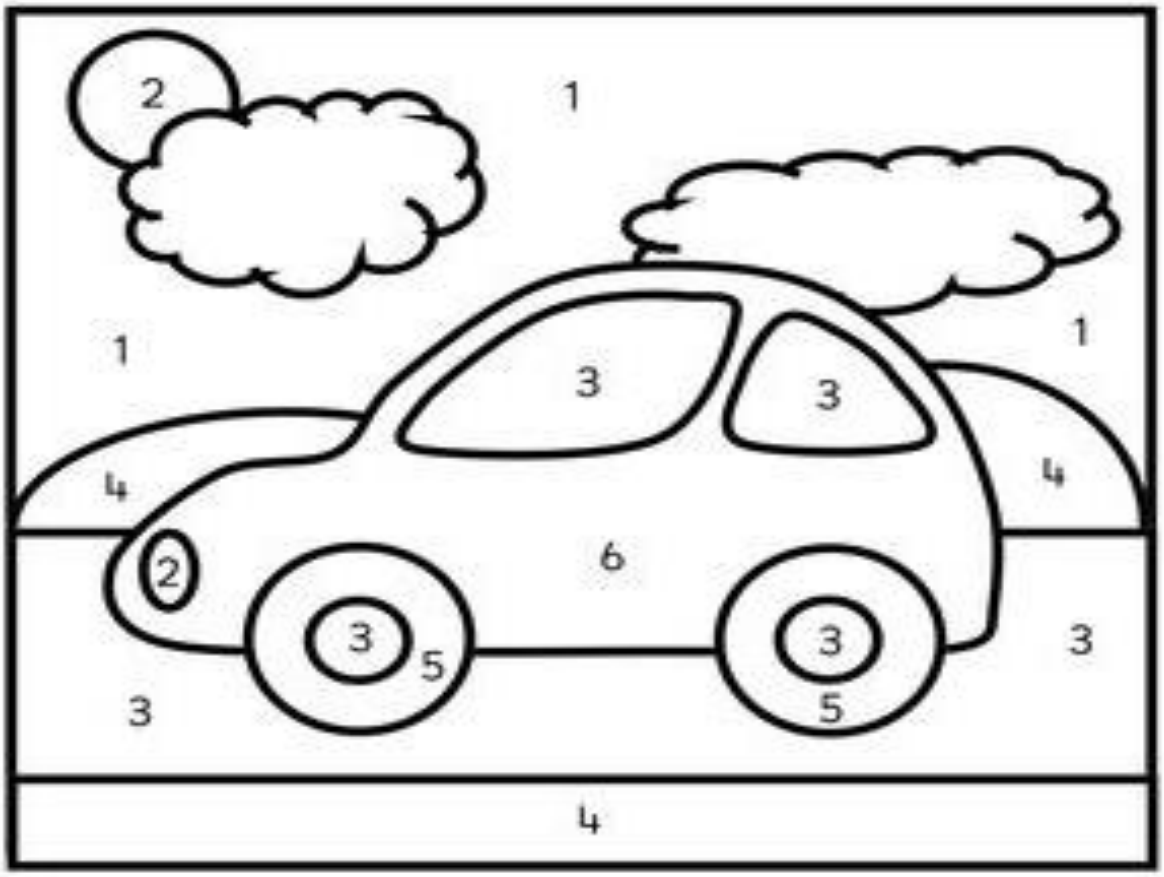

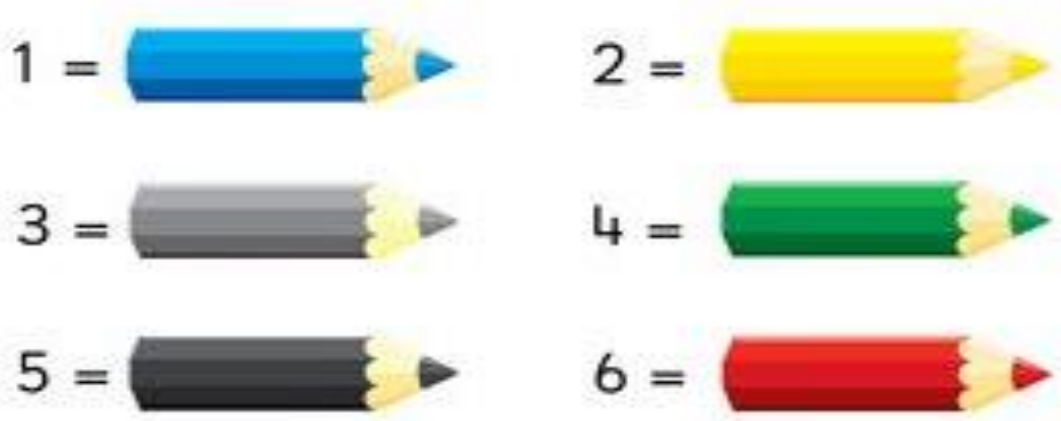

Colorea la figura según el color de cada número.